Chào mừng các em đến với Môn Toán

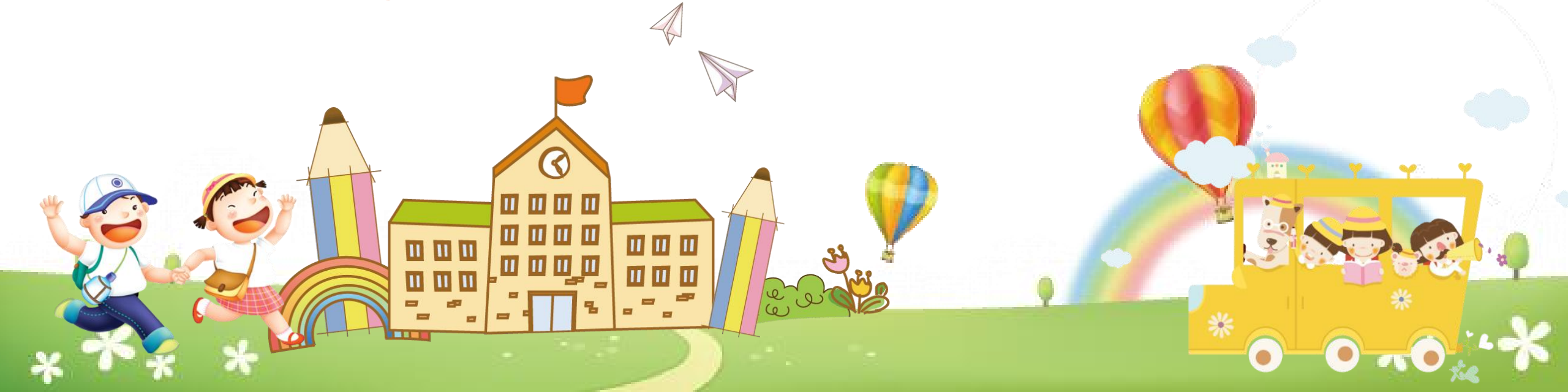

Trò chơi “Hái táo”

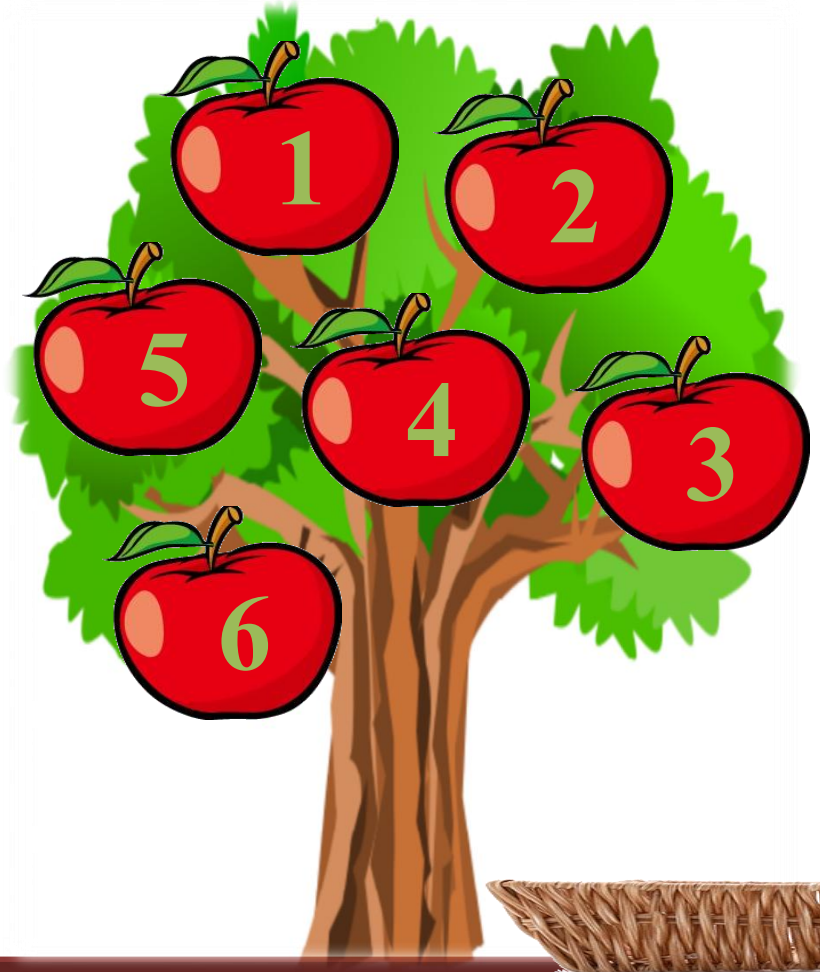

6 + 1 = 7

3 - 2 = 1

5 + 4 = 9

1 + 3 = 4

6 + 2 = 8

6 - 5 = 1

CHỦ ĐỀ 5

Ôn tập học kỳ 1

BÀI 19: ÔN TẬP HÌNH HỌC

luyện tập

1.

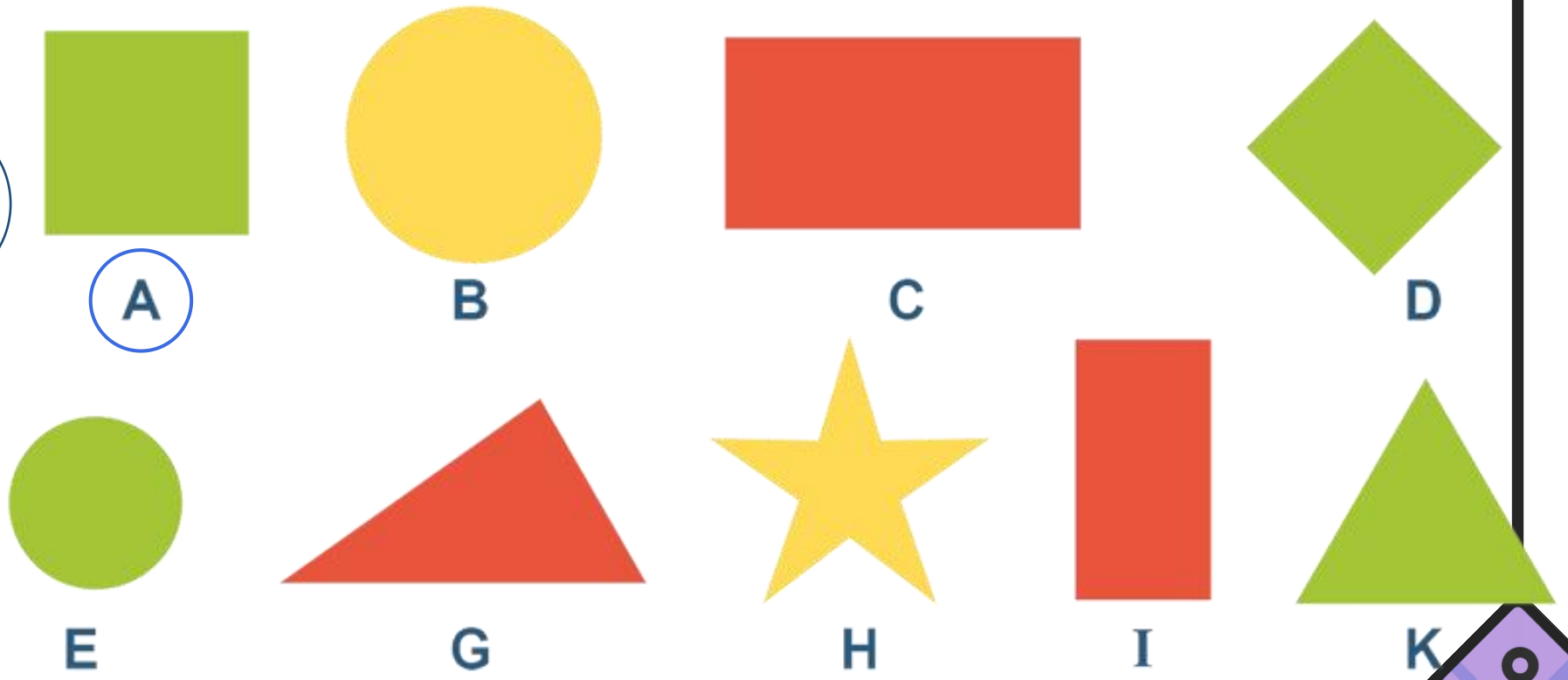

Chọn đáp án đúng.

Đố các bạn, những hình nào là hình vuông?

luyện tập

1.

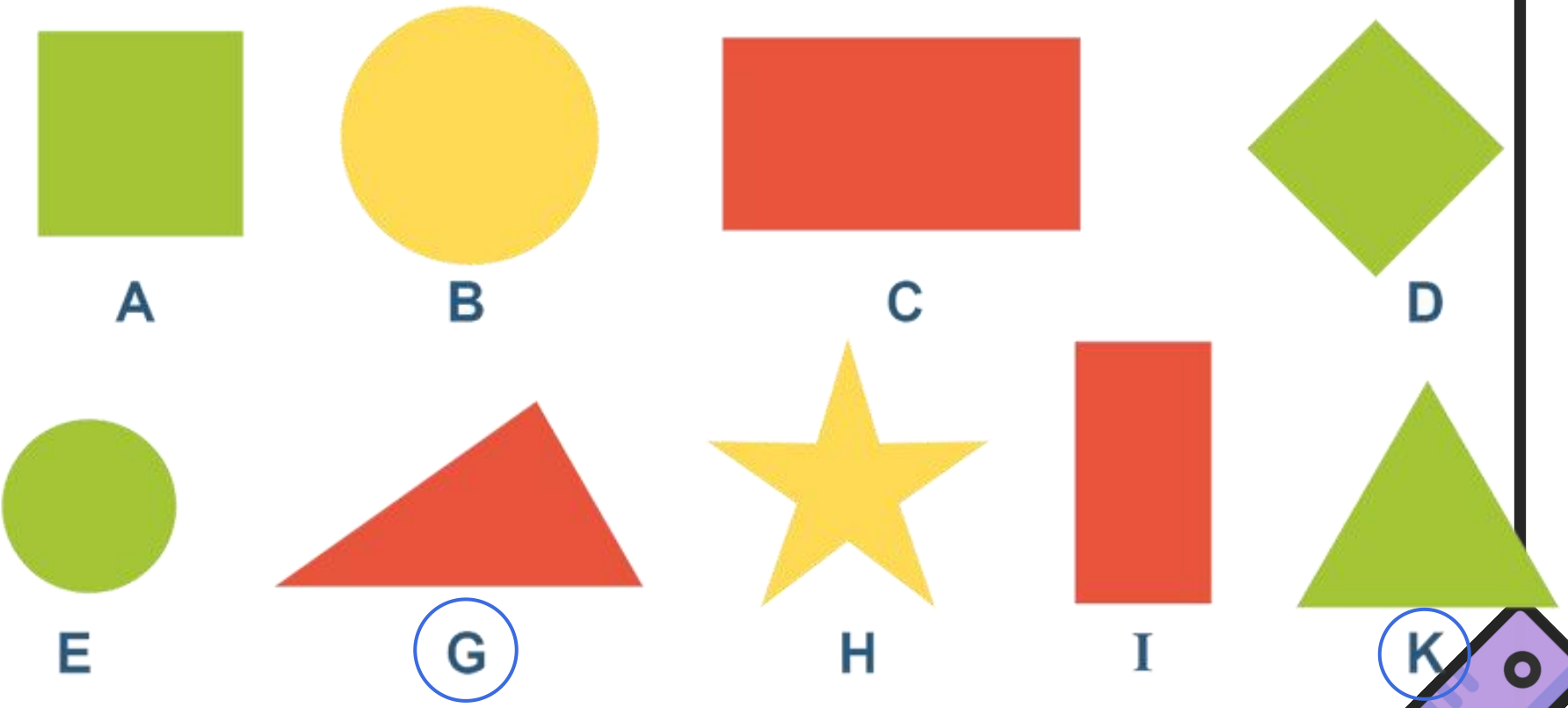

Chọn đáp án đúng.

Đố các bạn, những hình nào là hình tam giác?

luyện tập

1.

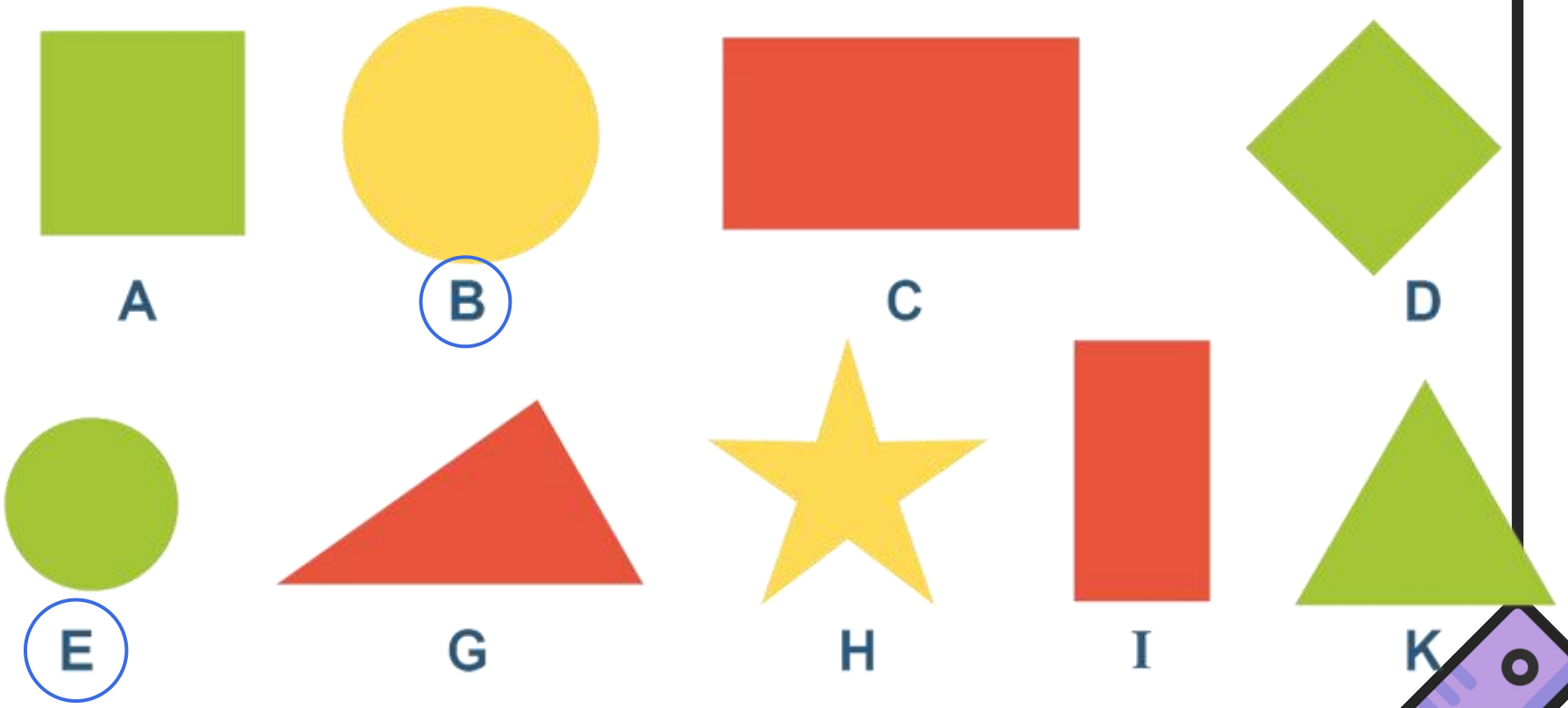

Chọn đáp án đúng.

Đố các bạn, những hình nào là hình tròn?

luyện tập

1.

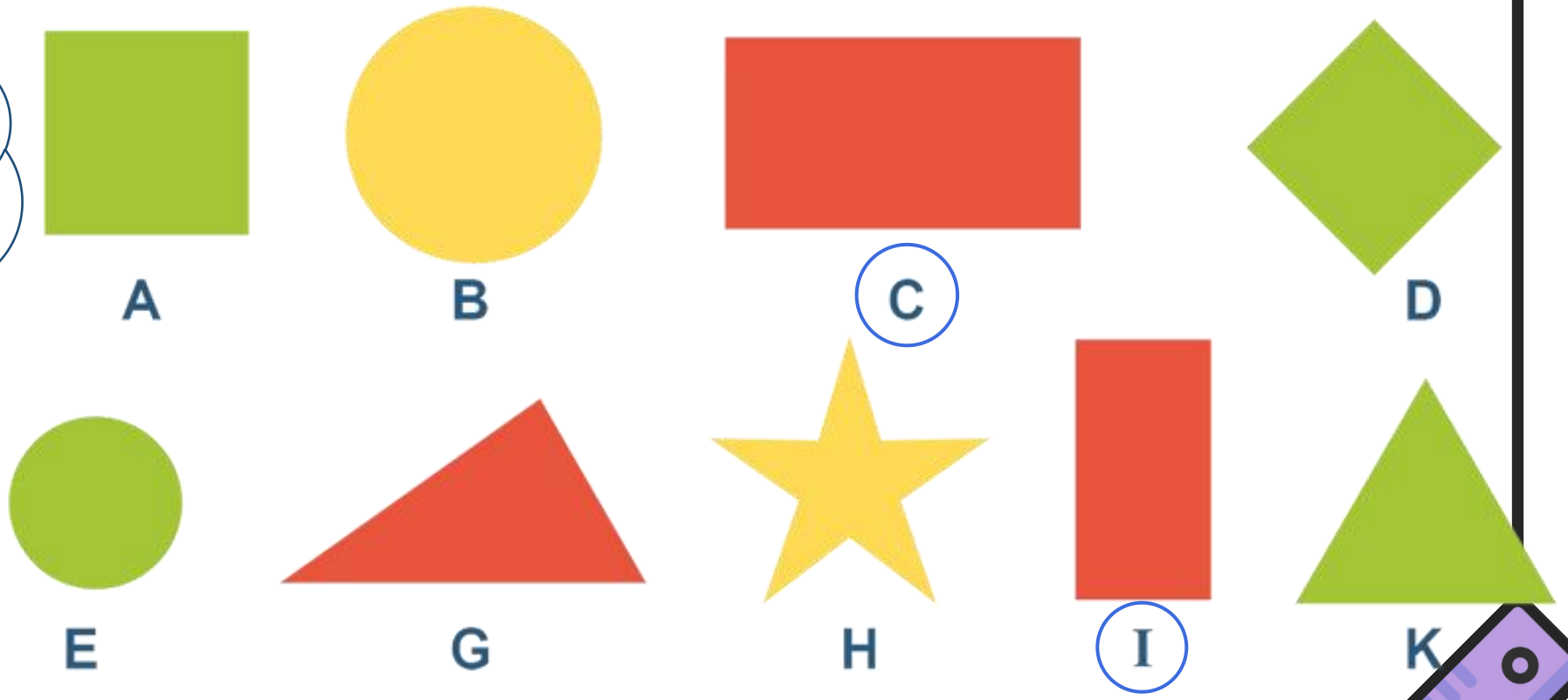

Chọn đáp án đúng.

Đố các bạn, những hình nào là hình chữ nhật?

luyện tập

2.

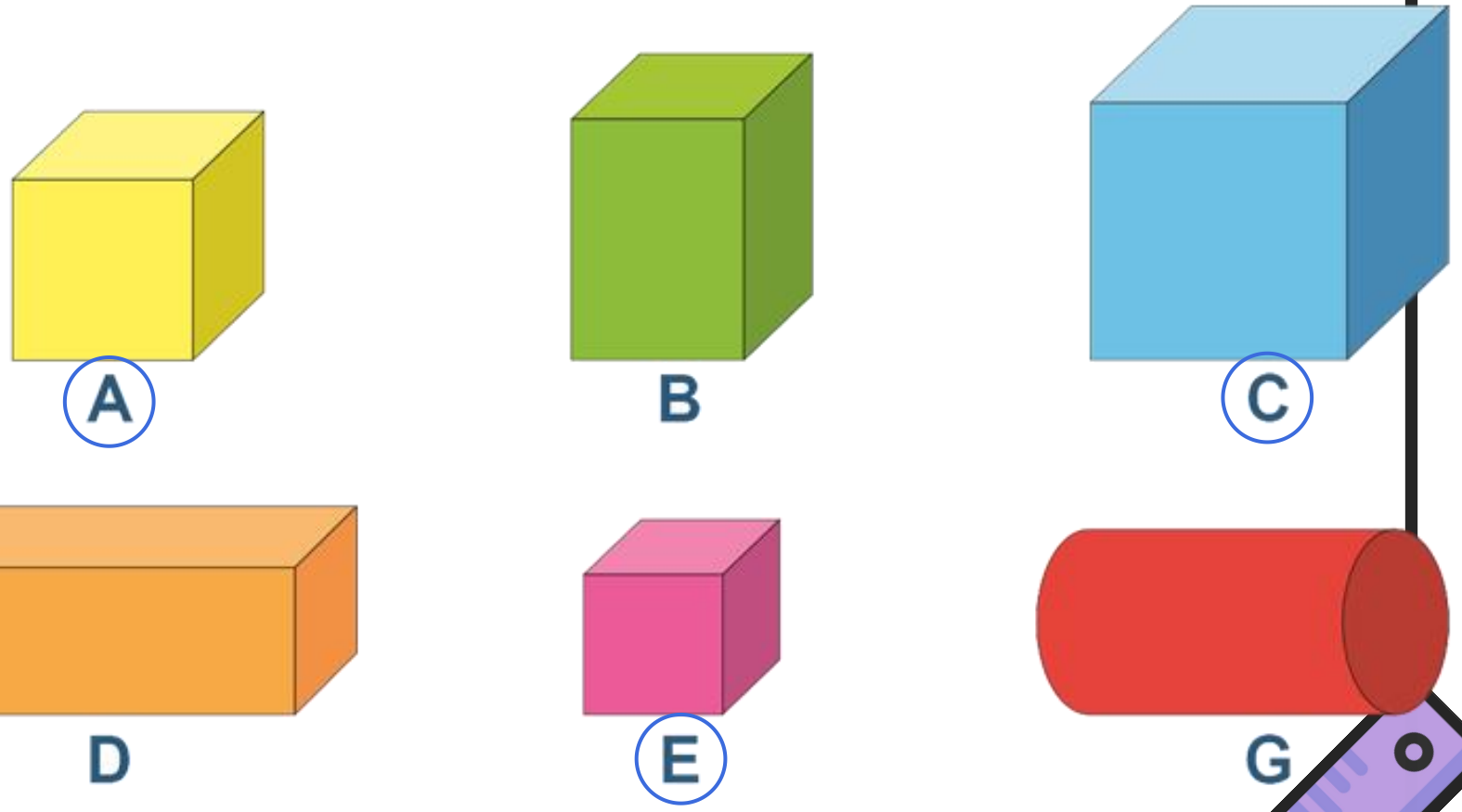

Chọn đáp án đúng.

Đố các bạn, những hình nào là khối lập phương ?

luyện tập

3.

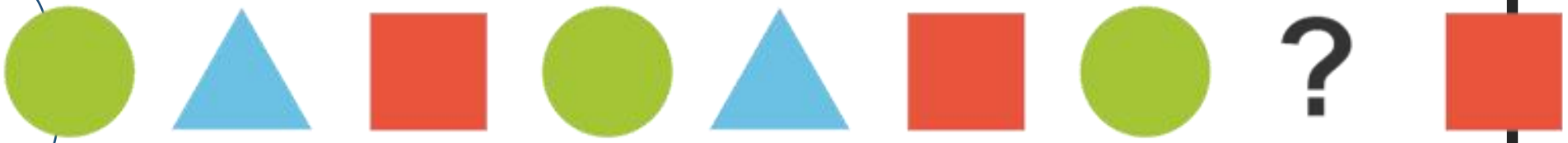

CHỌN ĐÁP ÁN ĐÚNG.

Đố các bạn, hình nào thích hợp để đặt vào dấu “?”

A. 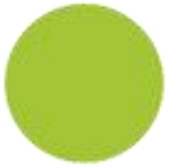

B. 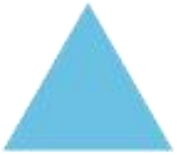

C. 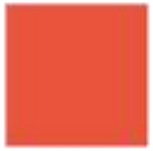

luyện tập

4.

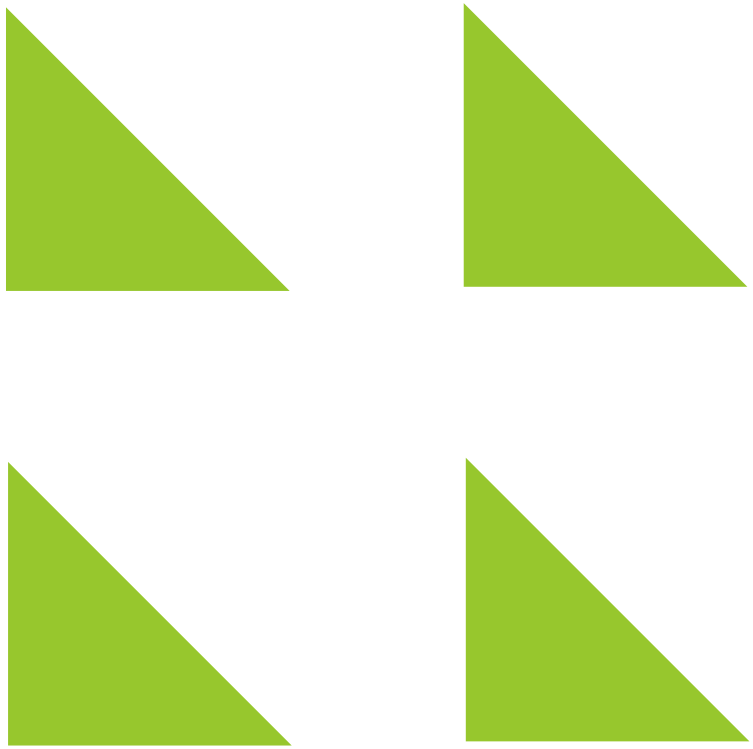

Từ 4 hình tam giác như nhau:

a)

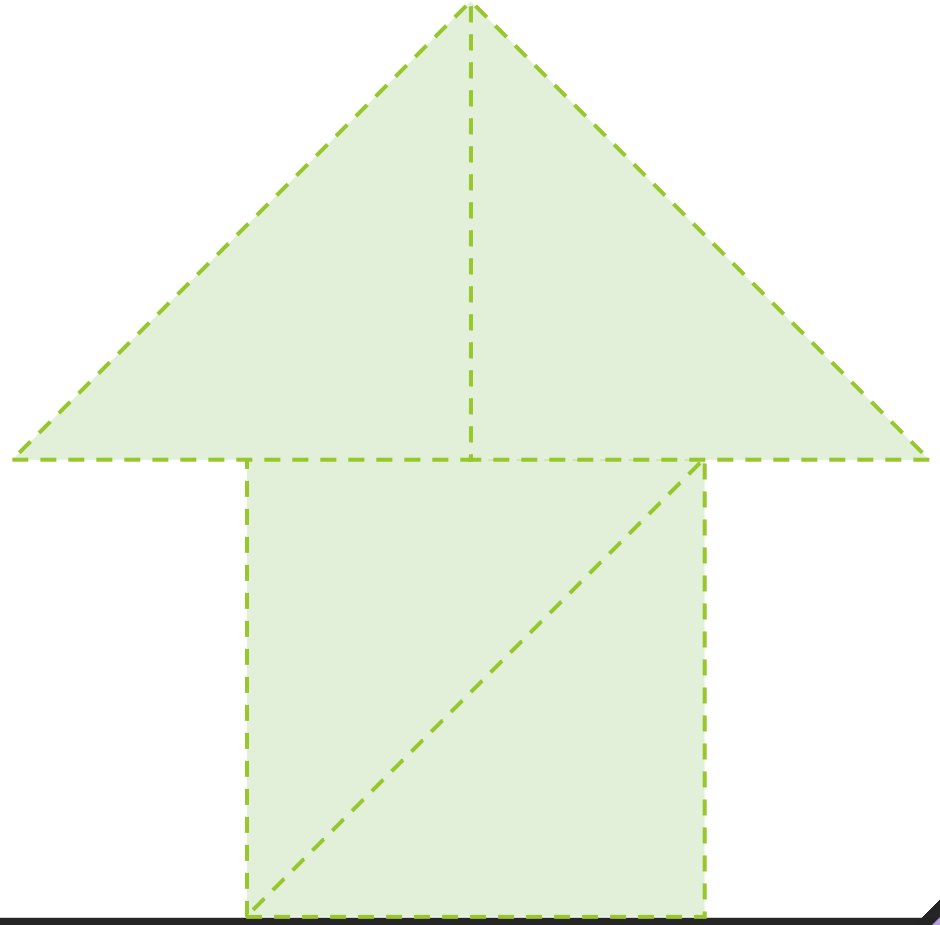

Em hãy ghép thành hình:

luyện tập

4.

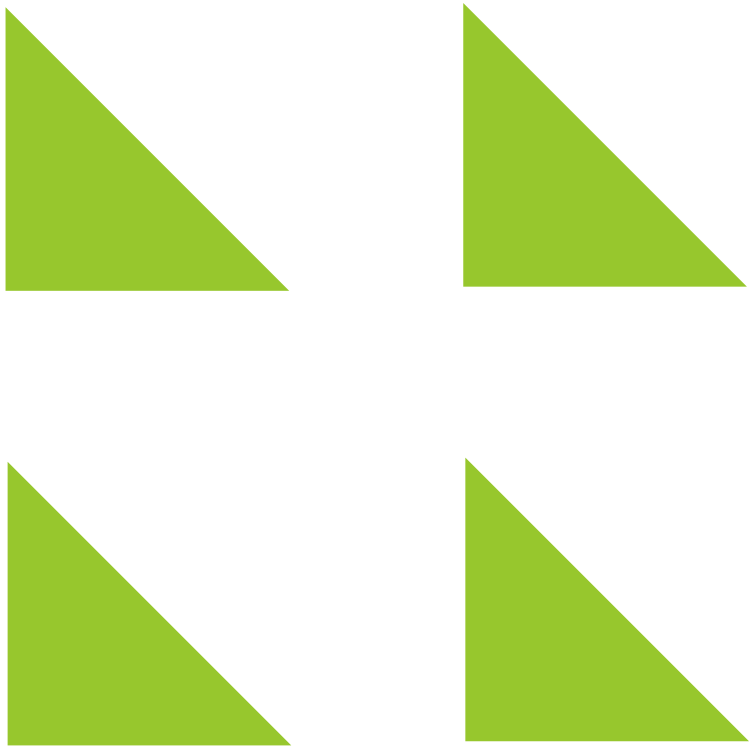

Từ 4 hình tam giác như nhau:

b)

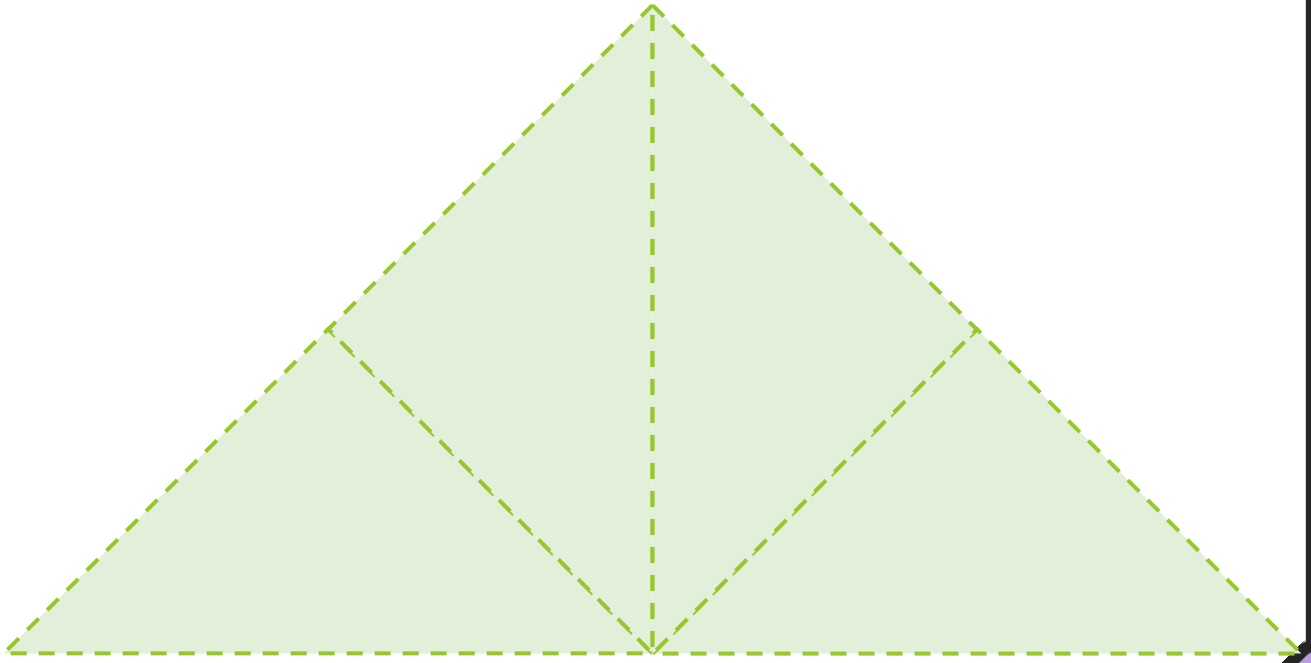

Em hãy ghép thành hình:

TẠM BIỆT VÀ HẸN GẶP LẠI